CENTRALNA KOMISJA EGZAMINACYJNA

Arkusz zawiera informacje prawnie chronione do momentu rozpoczęcia egzaminu.

**WYPEŁNIA ZDAJĄCY**

KOD

PESEL

*Miejsce na naklejkę.*
*Sprawdź, czy kod na naklejce to* **E-100**.
*Jeżeli tak – przyklej naklejkę.*
*Jeżeli nie – zgłoś to nauczycielowi.*

# EGZAMIN MATURALNY Z MATEMATYKI

## POZIOM ROZSZERZONY

DATA: **2 czerwca 2021 r.**
GODZINA ROZPOCZĘCIA: **14:00**
CZAS PRACY: **180 minut**
LICZBA PUNKTÓW DO UZYSKANIA: **50**

**WYPEŁNIA ZESPÓŁ NADZORUJĄCY**

Uprawnienia zdającego do:
- ☐ dostosowania zasad oceniania
- ☐ dostosowania w zw. z dyskalkulią
- ☐ nieprzenoszenia zaznaczeń na kartę.

EMAP-R0-**100**-2106

**Instrukcja dla zdającego**

1. Sprawdź, czy arkusz egzaminacyjny zawiera 25 stron (zadania 1–15). Ewentualny brak zgłoś przewodniczącemu zespołu nadzorującego egzamin.
2. Na tej stronie oraz na karcie odpowiedzi wpisz swój numer PESEL i przyklej naklejkę z kodem.
3. Nie wpisuj żadnych znaków w części przeznaczonej dla egzaminatora.
4. Rozwiązania zadań i odpowiedzi wpisuj w miejscu na to przeznaczonym.
5. Odpowiedzi do zadań zamkniętych (1–4) zaznacz na karcie odpowiedzi w części karty przeznaczonej dla zdającego. Zamaluj ■ pola do tego przeznaczone. Błędne zaznaczenie otocz kółkiem ■ i zaznacz właściwe.
6. W zadaniu 5. wpisz odpowiednie cyfry w kratki pod treścią zadania.
7. Pamiętaj, że pominięcie argumentacji lub istotnych obliczeń w rozwiązaniu zadania otwartego (6–15) może spowodować, że za to rozwiązanie nie otrzymasz pełnej liczby punktów.
8. Pisz czytelnie i używaj tylko długopisu lub pióra z czarnym tuszem lub atramentem.
9. Nie używaj korektora, a błędne zapisy wyraźnie przekreśl.
10. Pamiętaj, że zapisy w brudnopisie nie będą oceniane.
11. Możesz korzystać z zestawu wzorów matematycznych, cyrkla i linijki oraz kalkulatora prostego.

Więcej arkuszy znajdziesz na stronie: arkusze.pl

Układ graficzny
© CKE 2021

*W każdym z zadań od 1. do 4. wybierz i zaznacz na karcie odpowiedzi poprawną odpowiedź.*

**Zadanie 1. (0–1)**

Wartość wyrażenia $\left(\left(\sqrt{3}-1\right)^2-\left(\sqrt{3}+1\right)^2\right)^3$ jest równa

**A.** $512$ **B.** $0$ **C.** $-24\sqrt{3}$ **D.** $-192\sqrt{3}$

**Zadanie 2. (0–1)**

Granice $\lim\limits_{n\to\infty}\frac{an^2+bn+4}{n+1}$ i $\lim\limits_{n\to\infty}\frac{n+1}{an^2+bn+4}$ są równe. Stąd wynika, że

**A.** $a=0$ i $b=0$

**B.** $|a|=1$ i $b=0$

**C.** $|a|=1$ i $|b|=1$

**D.** $a=0$ i $|b|=1$

**Zadanie 3. (0–1)**

Wektory $\vec{a}=[m-2,m+2]$ oraz $\vec{b}=[m^{1,5},2^{1,5}]$ mają równe długości wtedy i tylko wtedy, gdy

**A.** $m=0$ lub $m=4$

**B.** $m=0$ lub $m=2$

**C.** $m=2$

**D.** $m=2$ lub $m=4$

**Zadanie 4.**

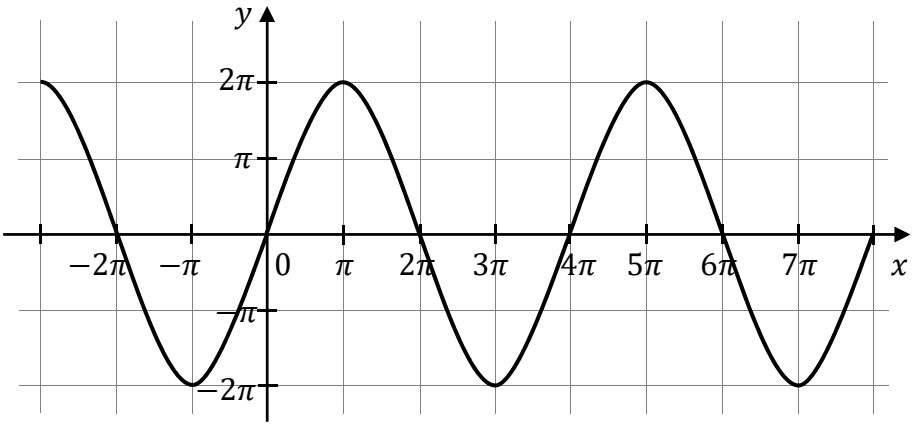

**(0–1)**

Na rysunku przedstawiono fragment wykresu pewnej funkcji $f$ określonej dla każdej liczby rzeczywistej $x$. Jeden z podanych poniżej wzorów jest wzorem tej funkcji. Wskaż wzór funkcji $f$.

**A.** $f(x)=2\sin(2x)$

**B.** $f(x)=2\pi\cdot\sin(2x)$

**C.** $f(x)=2\sin\left(\frac{x}{2}\right)$

**D.** $f(x)=2\pi\cdot\sin\left(\frac{x}{2}\right)$

Więcej arkuszy znajdziesz na stronie: arkusze.pl

## BRUDNOPIS (*nie podlega ocenie*)

Więcej arkuszy znajdziesz na stronie: arkusze.pl

**Zadanie 5. (0–2)**

Wynikiem dzielenia wielomianu $5x^3 - 7x^2 - 4x - 4$ przez dwumian $x - 2$ jest trójmian kwadratowy postaci $ax^2 + bx + c$.

W poniższe kratki wpisz kolejno – od lewej do prawej – wartości współczynników $a, b$ oraz $c$.

| | | |
|---|---|---|
| | | |

Więcej arkuszy znajdziesz na stronie: arkusze.pl

**Zadanie 6. (0–3)**

Niech $\log_2 9 = c$. Wykaż, że $\log_3 54 = \frac{3c+2}{c}$.

Więcej arkuszy znajdziesz na stronie: arkusze.pl

**Zadanie 7.**

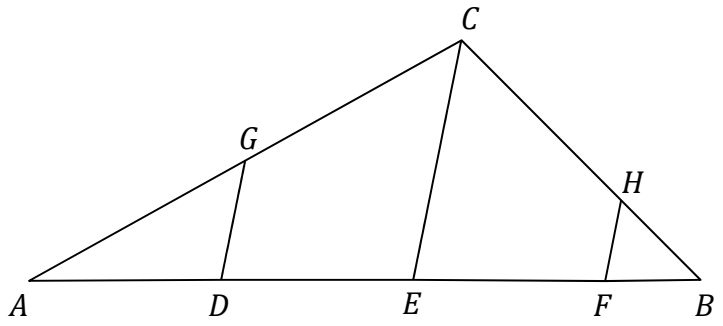

**(0–3)**

Dany jest trójkąt $ABC$. Na boku $AB$ tego trójkąta obrano punkty $D$, $E$ i $F$ tak, że $|AD| = |DE| = |EF| = 2|FB|$. Na bokach $AC$ i $BC$ obrano – odpowiednio – punkty $G$ i $H$ tak, że $DG \parallel EC$ oraz $FH \parallel EC$ (zobacz rysunek). Wykaż, że jeżeli pole trójkąta $FBH$ jest równe $S$, to pole trójkąta $ADG$ jest równe $3S$.

Więcej arkuszy znajdziesz na stronie: arkusze.pl

Więcej arkuszy znajdziesz na stronie: arkusze.pl

**Zadanie 8. (0–4)**

Rozwiąż równanie $2\cos^2 x - \cos x = \sin(2x) - \sin x$ w przedziale $\langle 0, 2\pi \rangle$.

Więcej arkuszy znajdziesz na stronie: arkusze.pl

Więcej arkuszy znajdziesz na stronie: arkusze.pl

Odpowiedź: ..... .

**Zadanie 9. (0–4)**

Dane są prosta $k$ o równaniu $x - 2y = 0$ i prosta $l$ o równaniu $2x + y - 1 = 0$. Punkt $P$ leży na prostej o równaniu $y = x + 4$. Odległość punktu $P$ od prostej $k$ jest dwa razy większa niż odległość punktu $P$ od prostej $l$. Oblicz współrzędne punktu $P$.

Więcej arkuszy znajdziesz na stronie: arkusze.pl

Więcej arkuszy znajdziesz na stronie: arkusze.pl

Odpowiedź: ..... .

**Zadanie 10.**

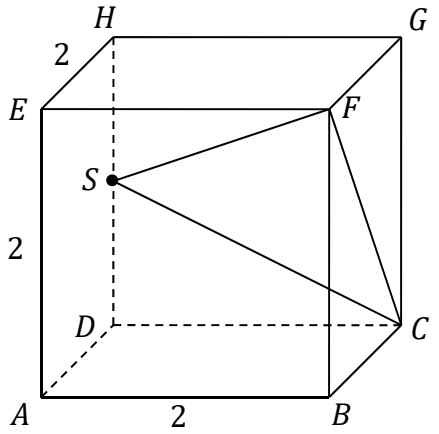

**(0–4)**

Dany jest sześcian $ABCDEFGH$ o krawędzi długości $2$. Punkt $S$ jest środkiem krawędzi $DH$ (zobacz rysunek). Oblicz miarę najmniejszego kąta wewnętrznego trójkąta $CFS$.

Więcej arkuszy znajdziesz na stronie: arkusze.pl

Więcej arkuszy znajdziesz na stronie: arkusze.pl

Odpowiedź: ..... .

**Zadanie 11. (0–4)**

W pewnym telewizyjnym programie bierze udział trzech sportowców i pewna liczba aktorów. W trakcie tego programu uczestnicy siadają na fotelach w rzędzie, naprzeciw prowadzącego (liczba foteli jest równa liczbie uczestników). Prawdopodobieństwo zdarzenia polegającego na tym, że cała trójka sportowców będzie siedziała obok siebie przy losowym wyborze miejsc jest równe $\frac{1}{15}$. Oblicz, ilu aktorów bierze udział w tym programie.

Więcej arkuszy znajdziesz na stronie: arkusze.pl

Więcej arkuszy znajdziesz na stronie: arkusze.pl

Odpowiedź: ..... .

**Zadanie 12. (0–5)**

Wyznacz wszystkie wartości parametru $m$, dla których równanie

$$(x-3)(x^2+(m-1)x-6m^2+2m)=0$$

ma dokładnie dwa rozwiązania.

Więcej arkuszy znajdziesz na stronie: arkusze.pl

Więcej arkuszy znajdziesz na stronie: arkusze.pl

Odpowiedź: ..... .

**Zadanie 13. (0–5)**

Dana jest funkcja $f$ określona wzorem $f(x) = \frac{x^3+k}{x}$ dla każdej liczby rzeczywistej $x \neq 0$. Oblicz wartość $k$, dla której prosta o równaniu $y = -x$ jest styczna do wykresu funkcji $f$.

Więcej arkuszy znajdziesz na stronie: arkusze.pl

Więcej arkuszy znajdziesz na stronie: arkusze.pl

Odpowiedź: ..... .

**Zadanie 14. (0–5)**

Na okręgu jest opisany czworokąt $ABCD$. Bok $AD$ tego czworokąta jest dwa razy dłuższy od boku $AB$, a przekątna $BD$ ma długość równą $6$. Ponadto spełnione są następujące warunki:

$$\cos(\measuredangle ADB) = \frac{7}{8}, \quad |\measuredangle BCD| = 90^\circ \quad \text{oraz} \quad |AB| > \sqrt{15}.$$

Oblicz długość boku $BC$ tego czworokąta.

Więcej arkuszy znajdziesz na stronie: arkusze.pl

Więcej arkuszy znajdziesz na stronie: arkusze.pl

Odpowiedź: ..... .

**Zadanie 15. (0–7)**

Rozpatrujemy wszystkie trójkąty prostokątne $ABC$ o przeciwprostokątnej $AB$ i obwodzie równym $4$. Niech $x = |AC|$.

a) Wykaż, że pole $P$ trójkąta $ABC$ jako funkcja zmiennej $x$ jest określone wzorem

$$P(x) = \frac{x(4-2x)}{4-x}$$

b) Wyznacz dziedzinę funkcji $P$.

c) Oblicz długości boków tego z rozpatrywanych trójkątów, który ma największe pole. Oblicz to największe pole.

Więcej arkuszy znajdziesz na stronie: arkusze.pl

Więcej arkuszy znajdziesz na stronie: arkusze.pl

Więcej arkuszy znajdziesz na stronie: arkusze.pl

Odpowiedź: ..... .

## BRUDNOPIS (*nie podlega ocenie*)

Więcej arkuszy znajdziesz na stronie: arkusze.pl

Więcej arkuszy znajdziesz na stronie: arkusze.pl

Więcej arkuszy znajdziesz na stronie: arkusze.pl

Więcej arkuszy znajdziesz na stronie: arkusze.pl